Rechenpuzzle zum 3 er und 6 er Einmaleins

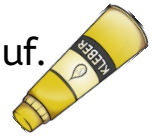

Klebe die Bildteile an der richtigen Stelle auf.

Was siehst du?

6 • 6	8 • 3	9 • 6
4 • 3	3 • 6	7 • 3
8 • 6	5 • 6	3 • 3
9 • 3	7 • 6	4 • 6

Schneide die 12 Bildteile aus.

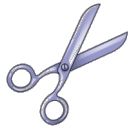

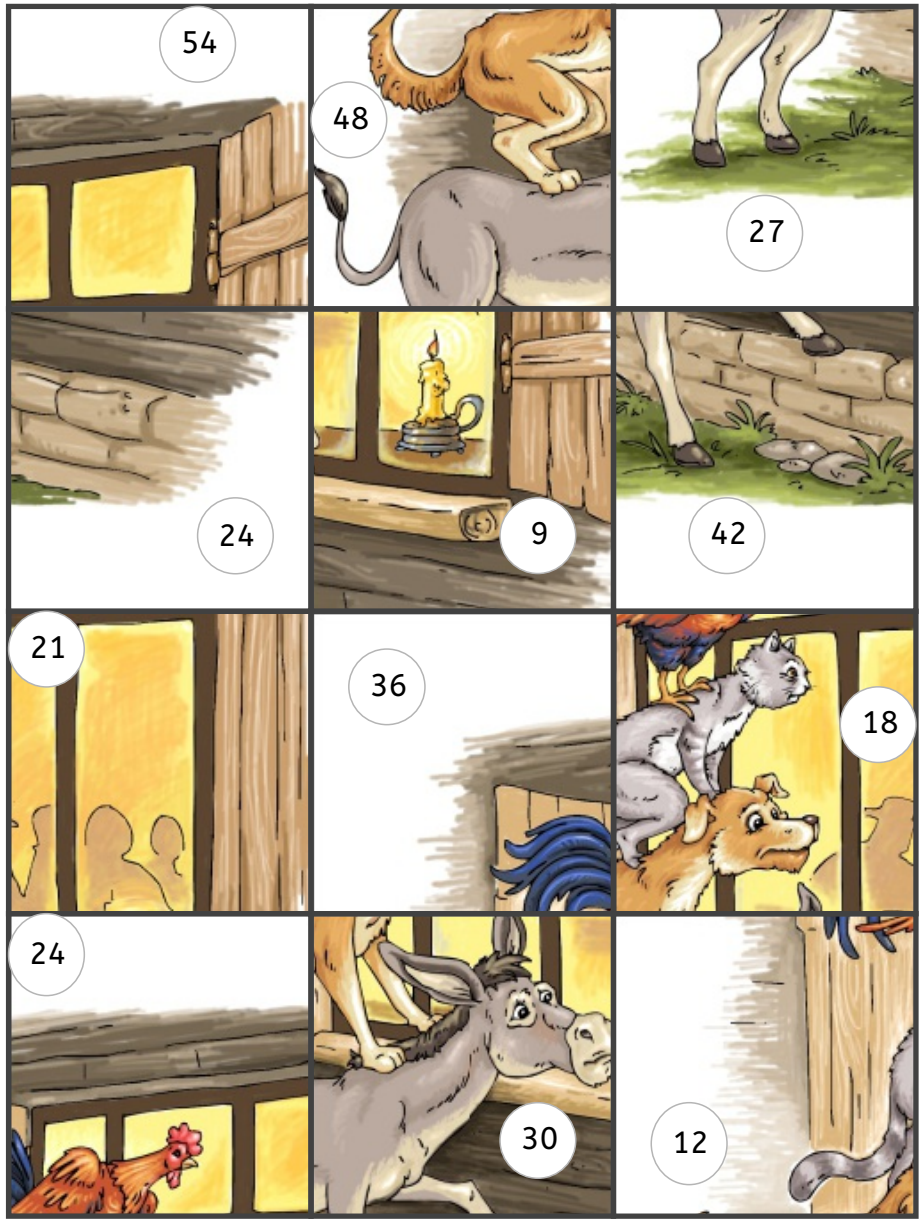

Klebe die Bildteile an der richtigen Stelle auf.

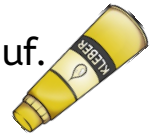

Was siehst du?

A	B	C
D	E	F
G	H	I
J	K	L

Schneide die 12 Bildteile aus.

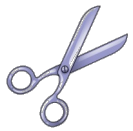

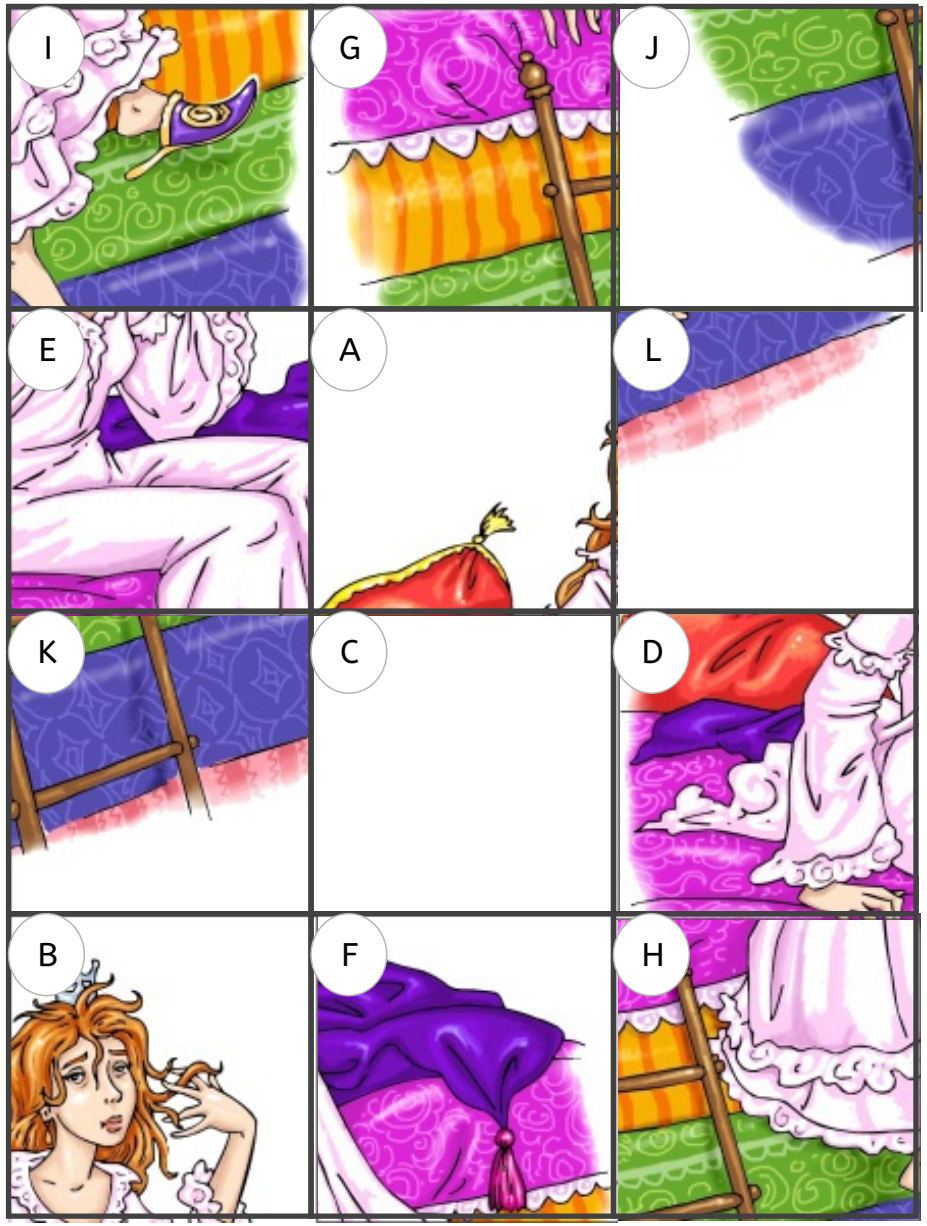

Klebe die Bildteile an der richtigen Stelle auf.

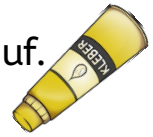

Was siehst du?

A	B	C
D	E	F
G	H	I
J	K	L

Schneide die 12 Bildteile aus.

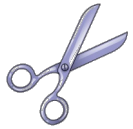

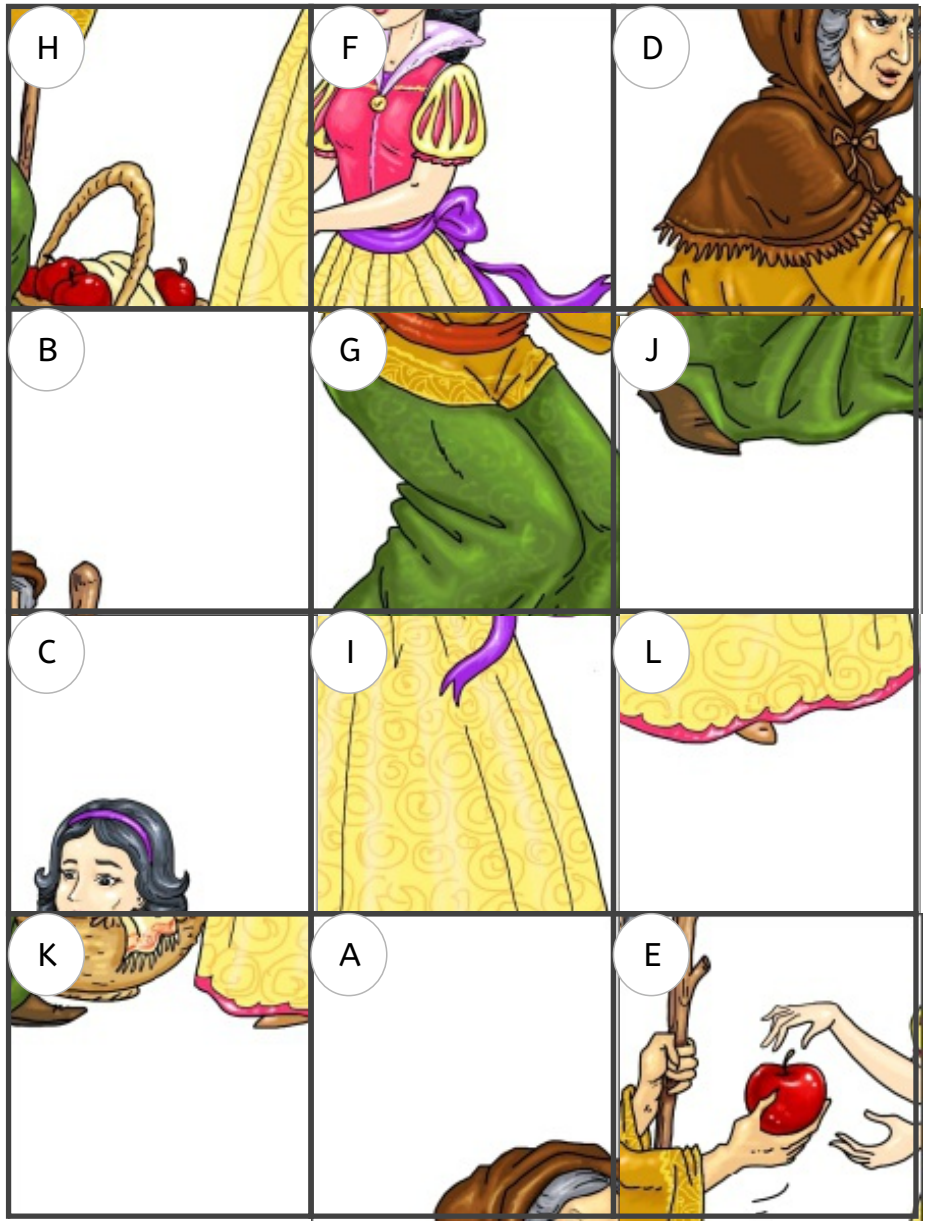

Klebe die Bildteile an der richtigen Stelle auf.

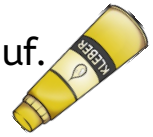

Was siehst du?

A	B	C
D	E	F
G	H	I
J	K	L

Schneide die 12 Bildteile aus.

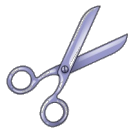

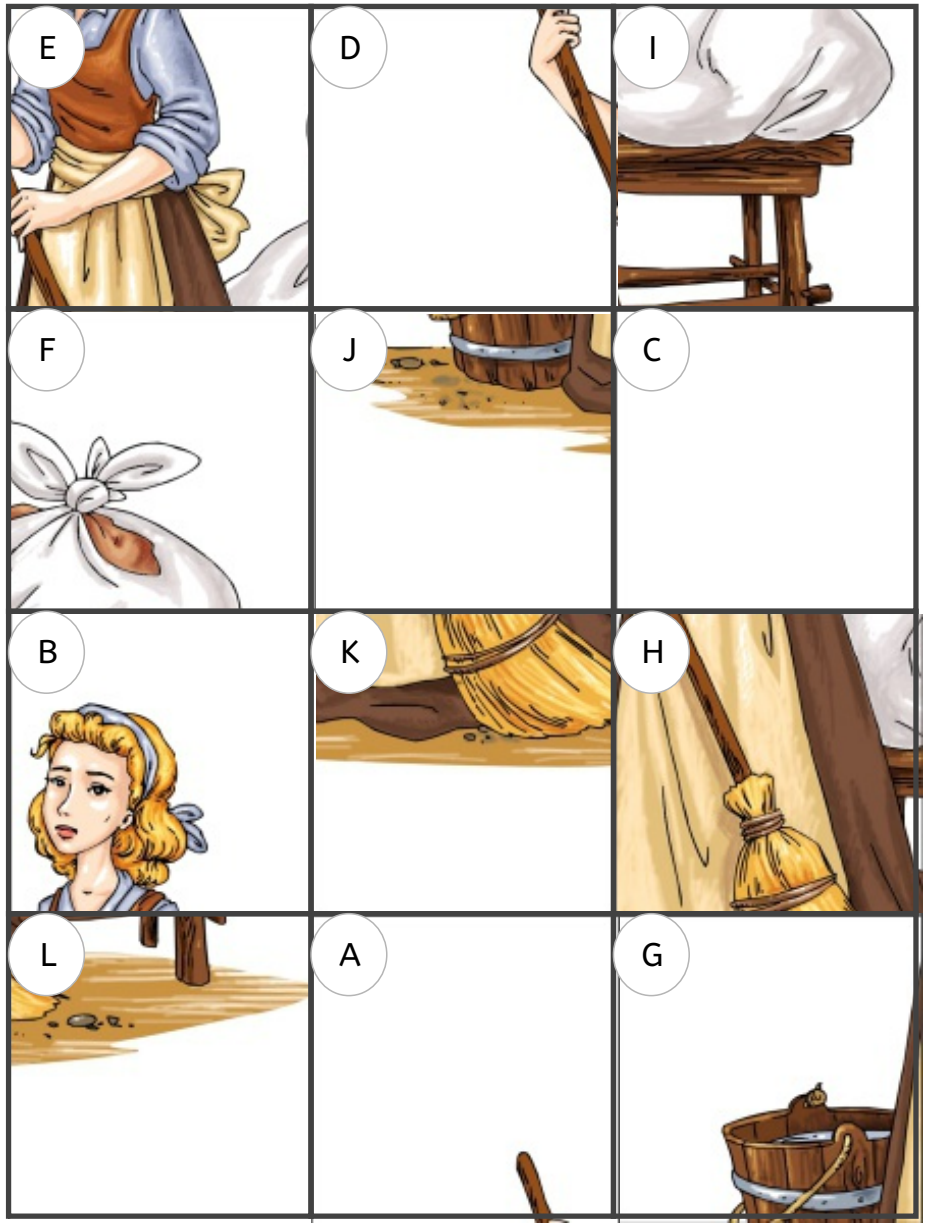

Klebe die Bildteile an der richtigen Stelle auf.

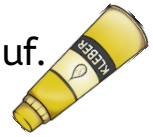

Was siehst du?

A	B	C
D	E	F
G	H	I
J	K	L

Schneide die 12 Bildteile aus.

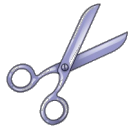

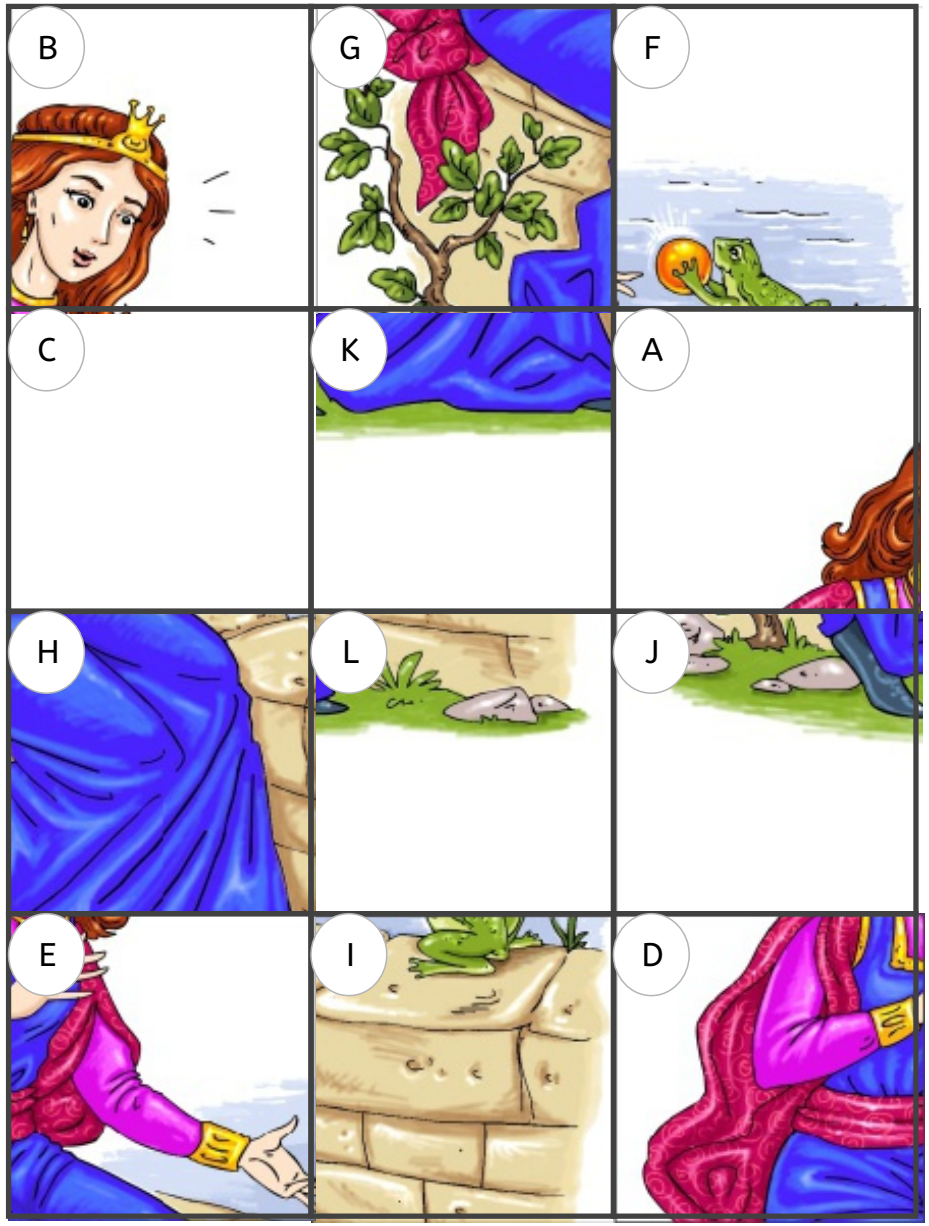

Klebe die Bildteile an der richtigen Stelle auf.

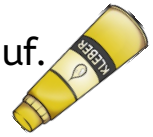

Was siehst du?

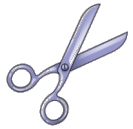

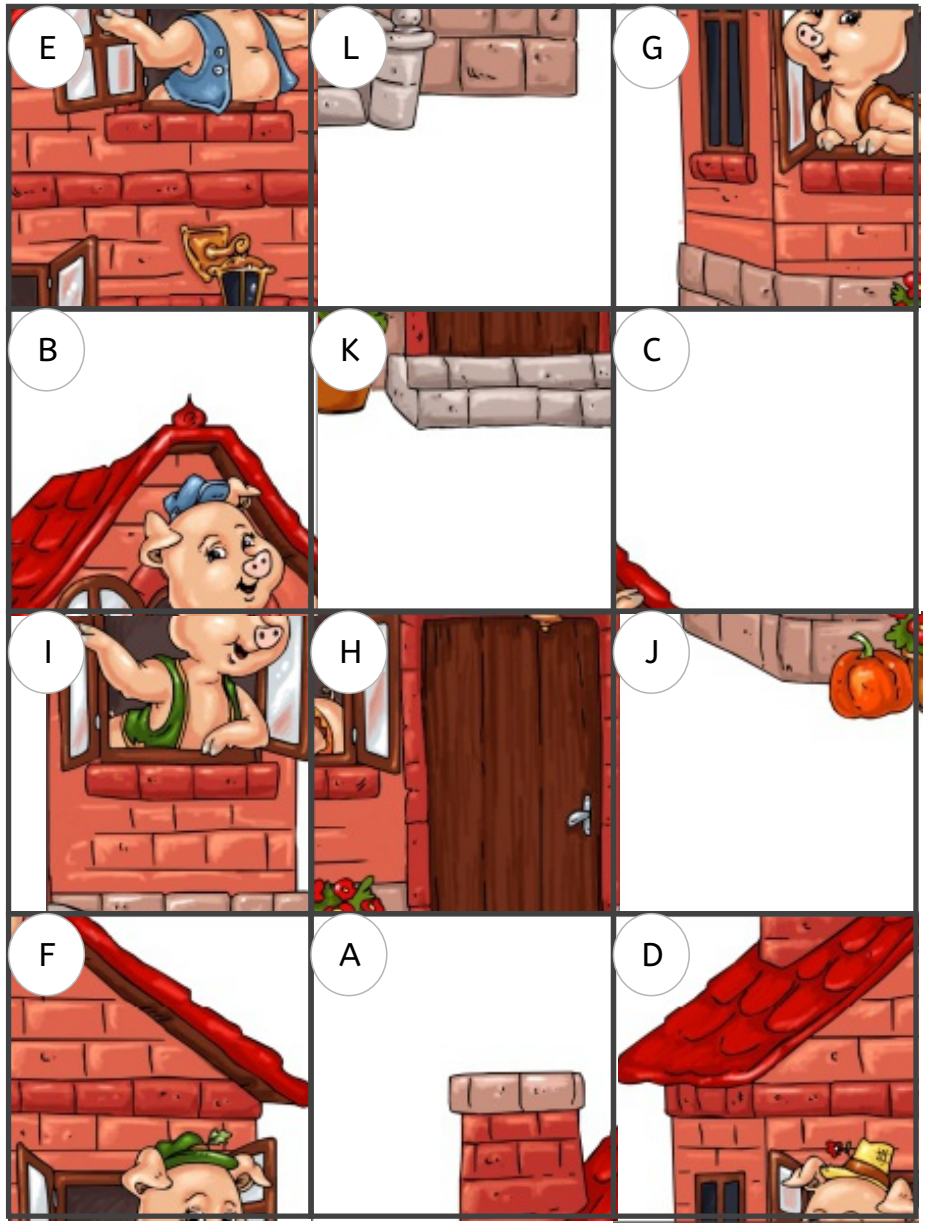

A	B	C
D	E	F
G	H	I
J	K	L

Schneide die 12 Bildteile aus.